




Une baie est un concavité du littoral marin ou de la berge d'un grand lac, ouverte largement et de l'ordre de grandeur de la dizaine de kilomètres.

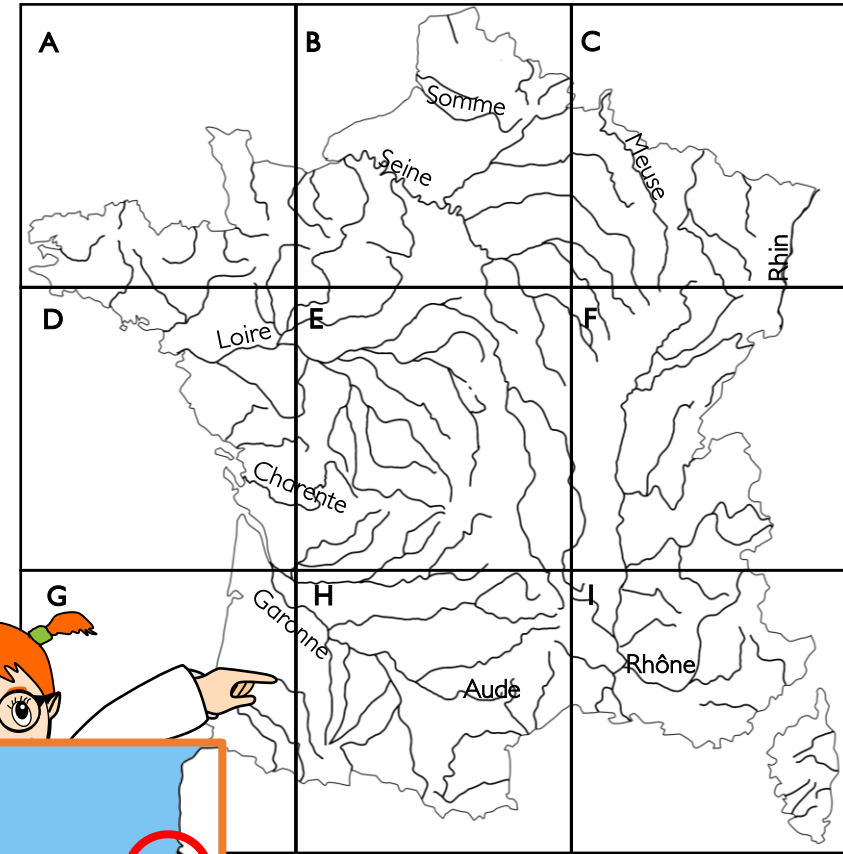


Lud'eaux



Où est la baie ?

1 Dans quelle case se situe la baie présentée sur la carte entourée en orange ?



2 Elle porte le nom du fleuve , comment s'appelle-t-elle ?

B – La baie de Somme est située sur le littoral de la Picardie en France. Elle s'étend sur 70 km². Elle est d'une grande richesse écologique notamment en tant que haut lieu ornithologique